Le figurine

Andrea e Paolo giocano con 9 figurine.
Alla fine del gioco, Andrea ha 5 figurine.
Sai dirmi quante ne ha Paolo?

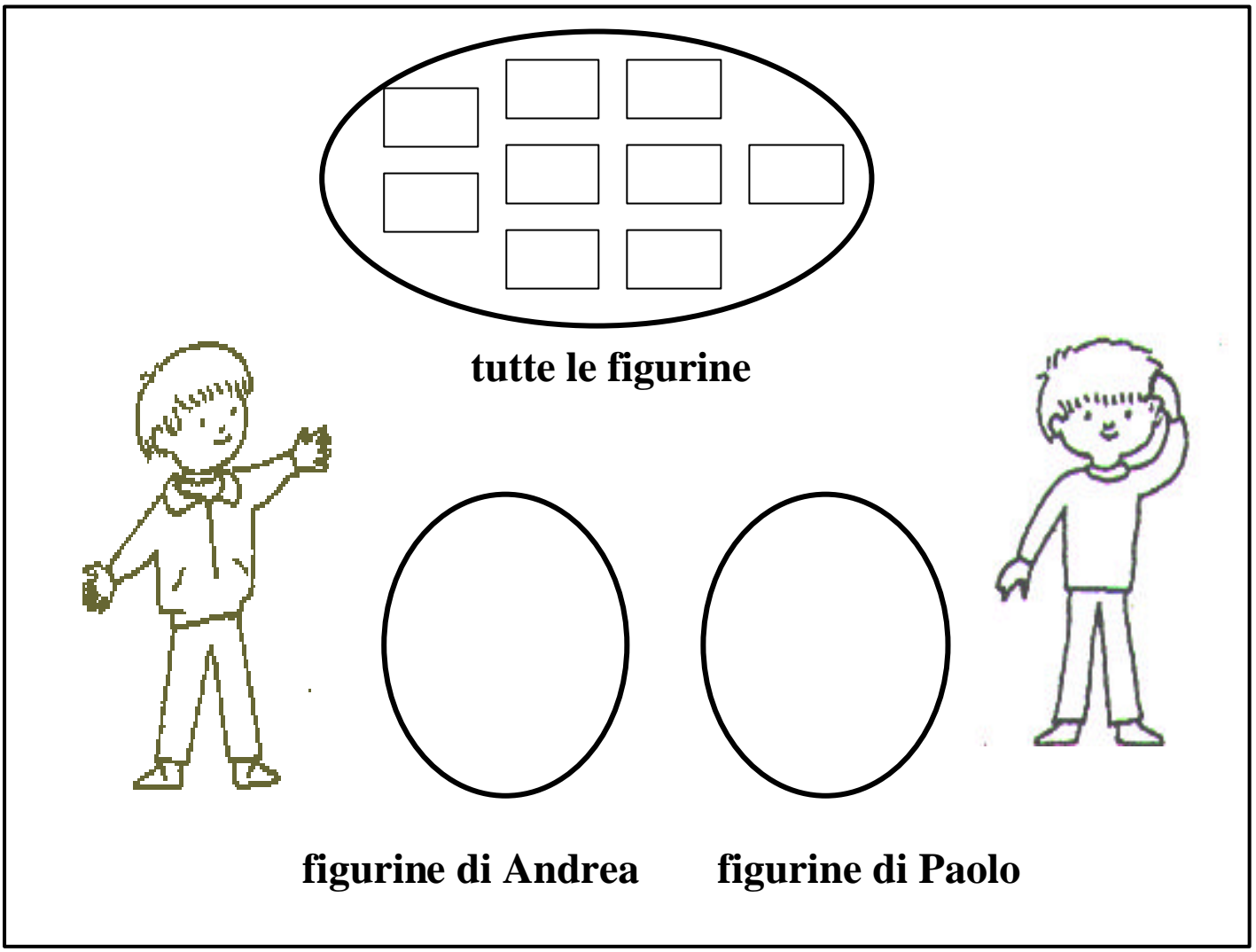

Disegna nei cerchi le figurine di ogni bambino.

- **Chi ha più figurine Andrea o Paolo?**

  _____

- **Quante di più?**

  _____